Ejercicios de equivalencia de Figuras

1.

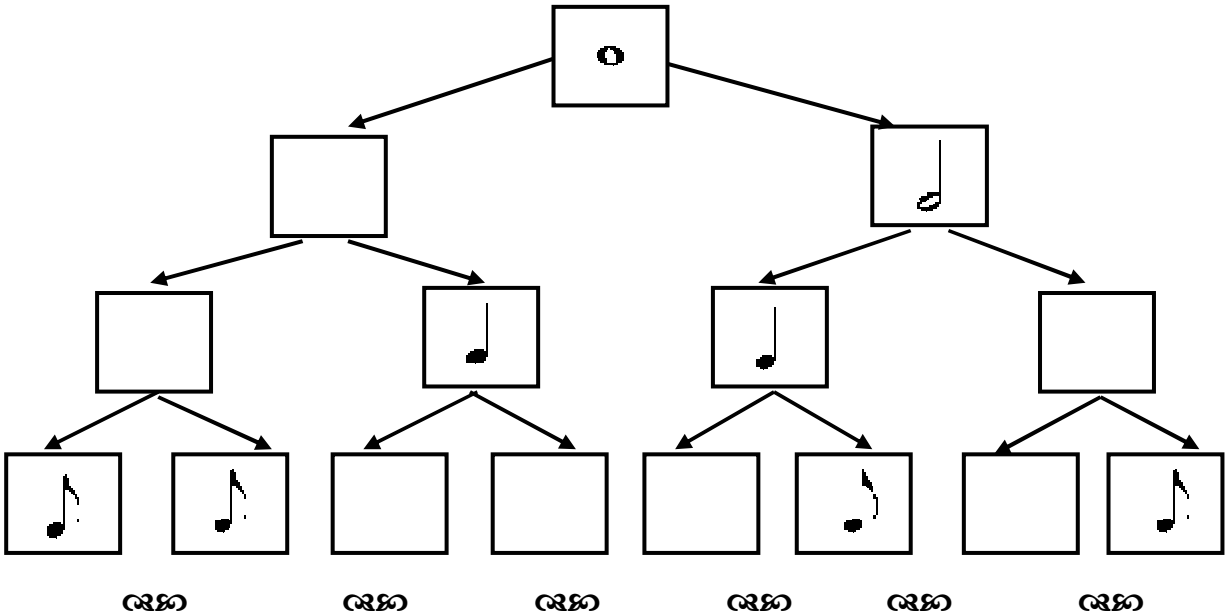

Completa las casillas del siguiente cuadro:

2. Rellena lo que falta del siguiente cuadro:

1 redonda 𝅝 , equivale a ◯ 𝅗𝅥	1 negra ♩ , equivale a ◯ ♪
1 blanca 𝅗𝅥 , equivale a ◯ ♩	1 blanca 𝅗𝅥 equivale a ◯ ♪
2 corcheas ♪ equivalen a ◯ ♩	1 redonda 𝅝 equivale a ◯ ♪

3. Completa:

• 2 redondas equivalen a ◯ blancas	• 3 negras equivalen a ◯ corcheas
• 2 blancas equivalen a ◯ negras	• 3 blancas equivalen a ◯ negras
• 2 negras equivalen a ◯ blanca	• 3 redondas equivalen a ◯ negras